8. Concoide di circonferenze

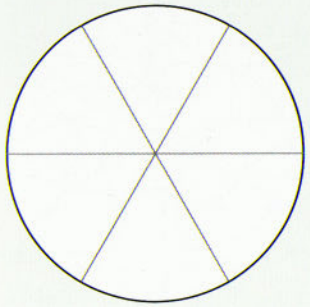

Ridisegna l'esempio proposto, modificando l'uso del colore, colorando aree diverse, fino ad ottenere una nuova decorazione.

1.

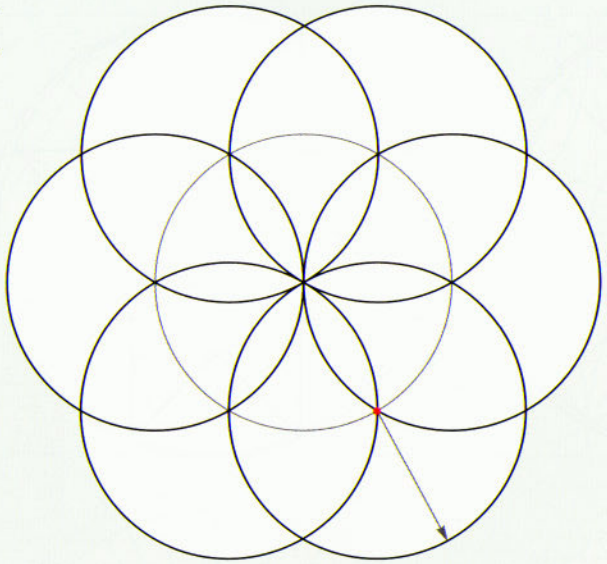

Cerchio di partenza, diviso in 6 parti.

2.

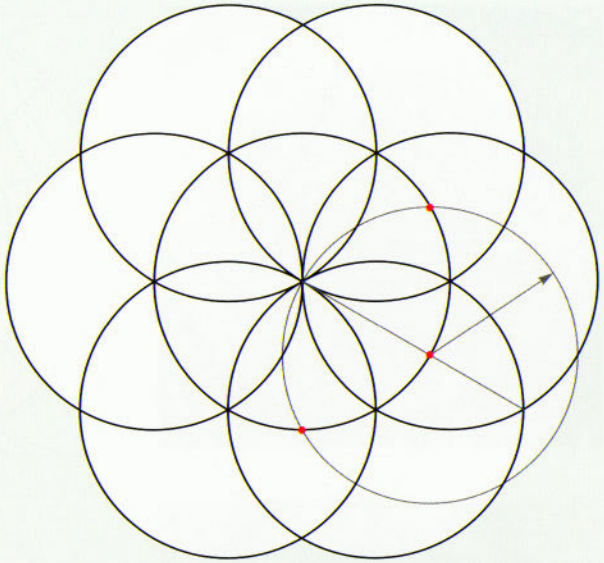

Con lo stesso raggio, disegno 6 circonferenze con centro sui punti di divisione.

3.

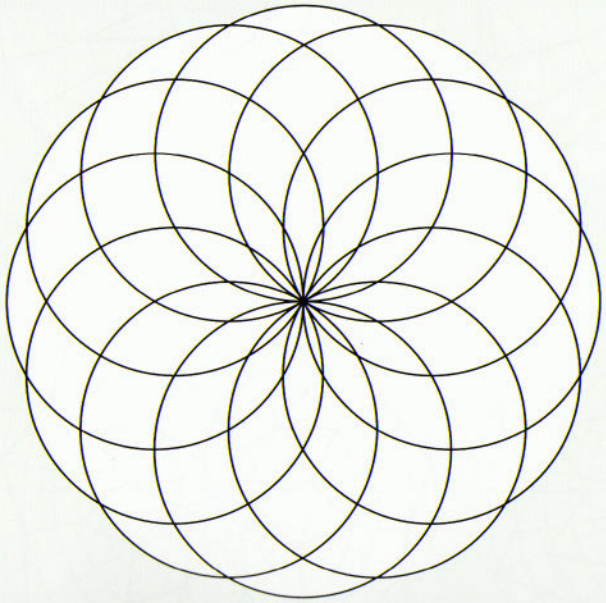

Nei punti di intersezione ridisegno altri 6 cerchi, sempre con lo stesso raggio.

4.

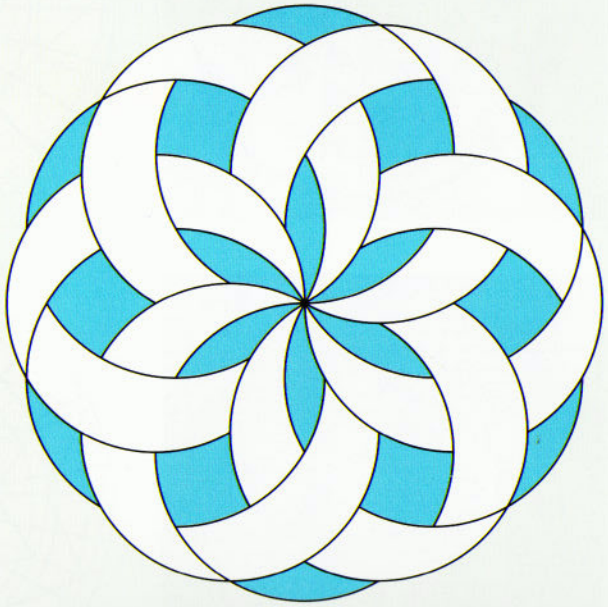

Risultato dell'operazione al punto 3 con visualizzazione

5. Applicazione del colore in alcune aree